Exercice

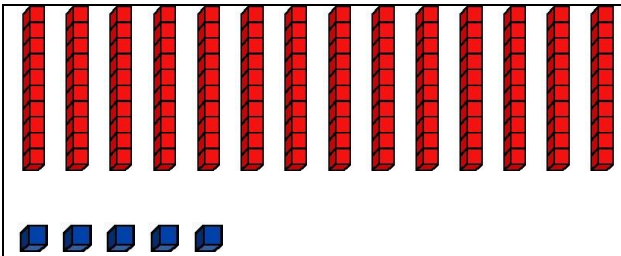

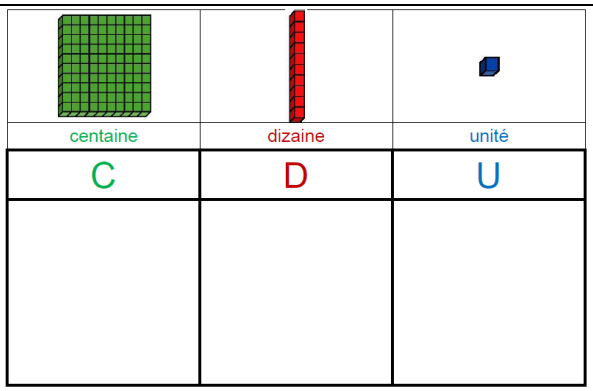

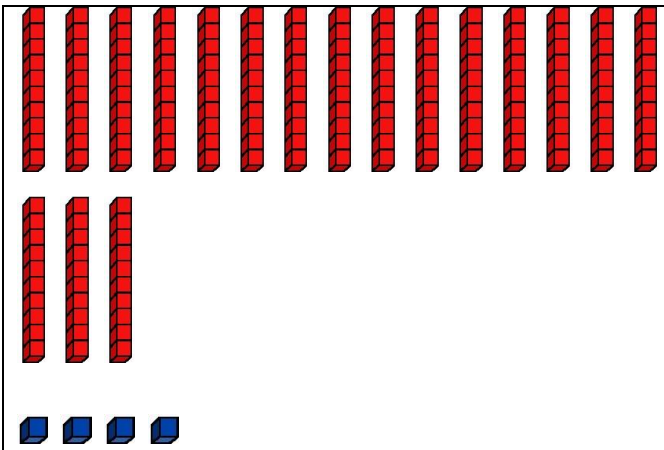

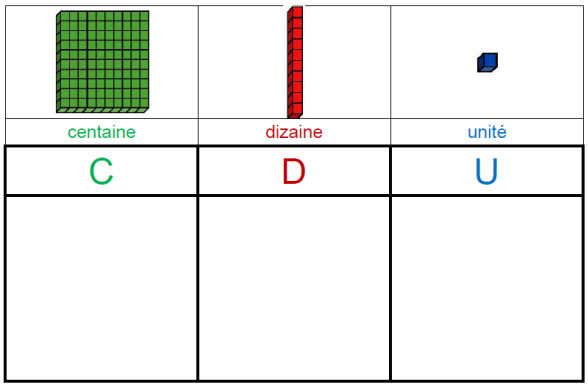

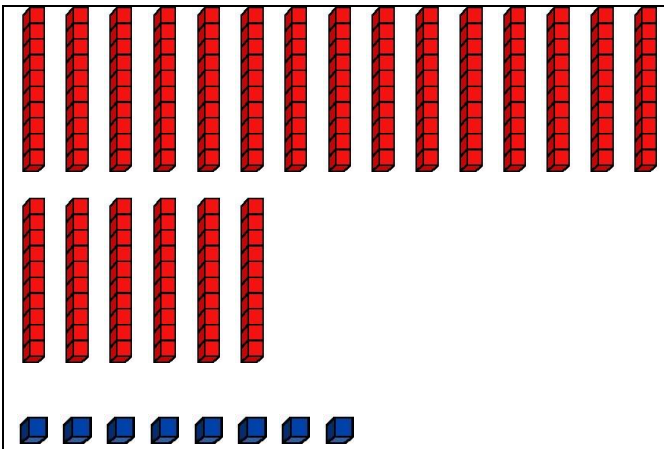

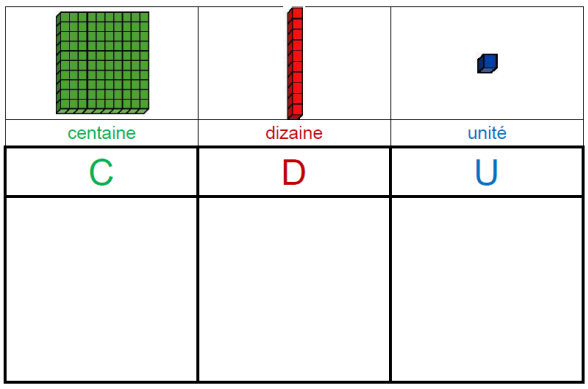

Entoure 10 paquets de 10 pour faire une centaine (étape très importante) puis écris le nombre représenté dans le tableau :

Bien rappeler (si nécessaire à l'aide des leçons du cahier rouge :

- 10 unités = 1 dizaine et 1 dizaine = 10 unités.

- 10 dizaines = 1 centaine / 1 centaine = 10 dizaines

- 1 centaine = 100 unités.