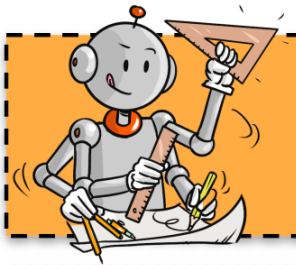

Géométrie cm

Les Droites perpendiculaires

Leçon 2

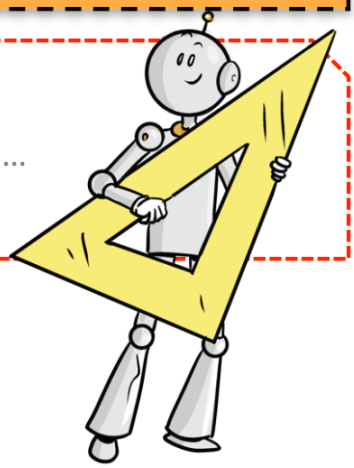

Deux droites sont ..... si elles se coupent .....

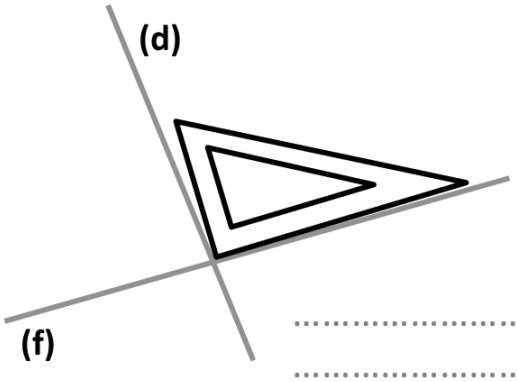

Pour vérifier, on utilise .....

.....

.....

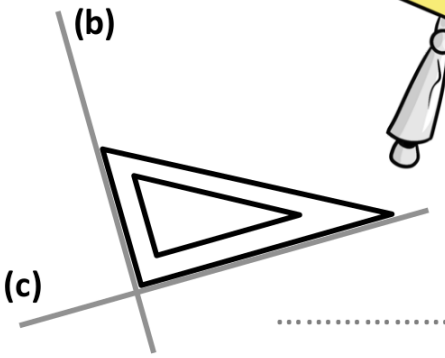

.....

.....

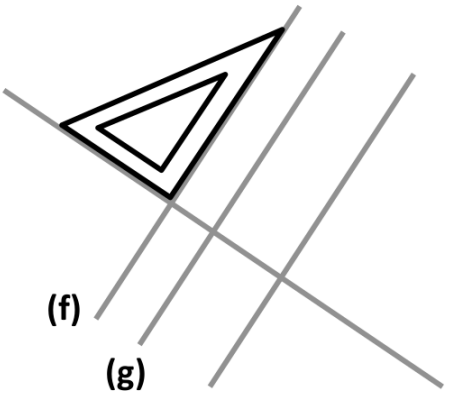

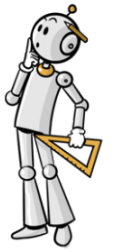

Si une droite est perpendiculaire à plusieurs droites, alors celles-ci sont .....

.....

.....

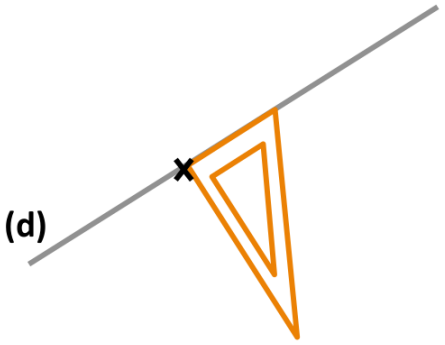

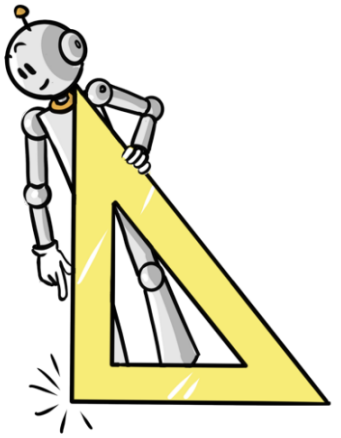

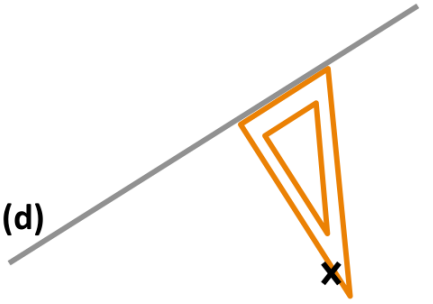

Pour tracer une droite perpendiculaire à une autre on utilise une .....